1 Completa con el número en cifras y en letras.

10			40
			cuarenta

	60		80
			ochenta

90	100